Министерство науки и высшего образования РФ
Федеральное государственное бюджетное образовательное учреждение высшего образования
«Национальный исследовательский университет «МЭИ»

Направление подготовки/специальность: 13.03.01 Теплоэнергетика и теплотехника

Наименование образовательной программы: Автономные энергетические системы

Уровень образования: высшее образование - бакалавриат

Форма обучения: Очная

Оценочные материалы по дисциплине Динамика и прочность машин

Москва
2023

ОЦЕНОЧНЫЕ МАТЕРИАЛЫ РАЗРАБОТАЛ:

Преподаватель	Подписано электронной подписью ФГБОУ ВО «НИУ «МЭИ» Сведения о владельце ЦЭП МЭИ Владелец: Цой В.Э. Идентификатор: Rd9d3a9dd-TsoyVE-b05eb4b4	В.Э. Цой
(должность)	(подпись)	(расшифровка подписи)

СОГЛАСОВАНО:

Руководитель образовательной программы	Подписано электронной подписью ФГБОУ ВО «НИУ «МЭИ» Сведения о владельце ЦЭП МЭИ Владелец: Ланская И.И. Идентификатор: R3db6324d-LanskyaII-6f410db9	И.И. Ланская
(должность, ученая степень, ученое звание)	(подпись)	(расшифровка подписи)
Заведующий выпускающей кафедры	Подписано электронной подписью ФГБОУ ВО «НИУ «МЭИ» Сведения о владельце ЦЭП МЭИ Владелец: Кулешов Н.В. Идентификатор: Re9c42de9-KuleshovNV-bc390ed6	Н.В. Кулешов
(должность, ученая степень, ученое звание)	(подпись)	(расшифровка подписи)

ОБЩАЯ ЧАСТЬ

Оценочные материалы по дисциплине предназначены для оценки: достижения обучающимися запланированных результатов обучения по дисциплине, этапа формирования запланированных компетенций и уровня освоения дисциплины.

Оценочные материалы по дисциплине включают оценочные средства для проведения мероприятий текущего контроля успеваемости и промежуточной аттестации.

Формируемые у обучающегося компетенции:

1. ОПК-5 Способен учитывать свойства конструкционных материалов в теплотехнических расчетах с учетом динамических и тепловых нагрузок

ИД-3 Демонстрирует знание основных законов механики конструкционных материалов, используемых в теплоэнергетике и теплотехнике

ИД-4 Выполняет расчеты на прочность элементов теплотехнических установок и систем с учетом условий их работы

и включает:

для текущего контроля успеваемости:

Форма реализации: Билеты (письменный опрос)

1. Основы механики конструкционных материалов (Тестирование)
2. Основы теории прочности при изгибе и сложном нагружении. Основы безмоментной теории расчета оболочек и толстостенных цилиндров (Тестирование)
3. Основы теории прочности при растяжении (сжатии) и кручении, потеря устойчивости в сжатых стержнях (Тестирование)

Форма реализации: Письменная работа

1. Расчеты на прочность и жесткость при растяжении и кручении (Контрольная работа)
2. Расчеты на прочность при изгибе и сложных видах нагружения. Расчеты на прочность толстостенных цилиндров и осесимметричных оболочек. Расчеты на устойчивость (Контрольная работа)

БРС дисциплины

4 семестр

Раздел дисциплины	Веса контрольных мероприятий, %					
	Индекс КМ:	КМ-1	КМ-2	КМ-3	КМ-4	КМ-5
	Срок КМ:	3	7	8	14	15
Предмет курса. Основные понятия и определения						
Предмет курса. Основные понятия и определения		+				
Расчеты на прочность и жесткость при растяжении (сжатии)						
Расчеты на прочность и жесткость при растяжении (сжатии)			+	+		
Геометрические характеристики плоских сечений. Расчеты на прочность и жесткость при кручении и сдвиге						

Геометрические характеристики плоских сечений			+		
Расчеты на прочность и жесткость при кручении и сдвиге		+	+		
Расчеты на прочность и жесткость при изгибе					
Расчеты на прочность и жесткость при изгибе				+	+
Расчеты на прочность при сложном нагружении					
Расчеты на прочность при сложном нагружении				+	+
Расчет толстостенных цилиндров и осесимметричных безмоментных оболочек					
Расчет толстостенных цилиндров и осесимметричных безмоментных оболочек				+	+
Расчеты на устойчивость					
Расчеты на устойчивость					+
Вес КМ:	20	15	20	15	30

$Общая часть/Для промежуточной аттестации$

БРС курсовой работы/проекта

4 семестр

Раздел дисциплины	Веса контрольных мероприятий, %						
	Индекс КМ:	КМ-1	КМ-2	КМ-3	КМ-4	КМ-5	КМ-6
	Срок КМ:	4	7	8	12	15	16
Ознакомление с заданием на курсовую работу, методическими указани-ями, исходных данными. Определе-ние внутренних силовых факторов в элементах конструкций теплотехни-ческого оборудования при различных видах нагружения		+		+			
Расчеты стержневых элементов теплотехнического оборудования на прочность и жесткость при растяже-нии (сжатии)			+	+			
Расчеты стержневых элементов теплотехнического оборудования на прочность и жесткость при кручении			+	+			
Расчеты стержневых элементов теплотехнического оборудования на прочность и жесткость при изгибе					+		+
Расчеты стержневых элементов теплотехнического оборудования на прочность при сложном нагружении					+	+	+
Расчет сосудов давления						+	+
Вес КМ:		8	12	25	10	10	35

СОДЕРЖАНИЕ ОЦЕНОЧНЫХ СРЕДСТВ ТЕКУЩЕГО КОНТРОЛЯ

I. Оценочные средства для оценки запланированных результатов обучения по дисциплине, соотнесенных с индикаторами достижения компетенций

Индекс компетенции	Индикатор	Запланированные результаты обучения по дисциплине	Контрольная точка
ОПК-5	ИД-3$_{ОПК-5}$ Демонстрирует знание основных законов механики конструкционных материалов, используемых в теплоэнергетике и теплотехнике	Знать: Основные понятия, определения, моделирование объектов, гипотезы, допущения и принципы в механике конструкционных материалов Основные положения теории прочности, жесткости и устойчивости при расчетах на растяжение (сжатие), кручение Основные положения теории прочности, жесткости при расчетах на изгиб и сложных видах нагружения	Основы механики конструкционных материалов (Тестирование) Основы теории прочности при растяжении (сжатии) и кручении, потеря устойчивости в сжатых стержнях (Тестирование) Основы теории прочности при изгибе и сложном нагружении. Основы безмоментной теории расчета оболочек и толстостенных цилиндров (Тестирование)
ОПК-5	ИД-4$_{ОПК-5}$ Выполняет расчеты на прочность элементов теплотехнических установок и систем с учетом условий их работы	Уметь: Рассчитывать стержневые конструкции на прочность и жесткость при растяжении (сжатии) и кручении	Расчеты на прочность и жесткость при растяжении и кручении (Контрольная работа) Расчеты на прочность при изгибе и сложных видах нагружения. Расчеты на прочность толстостенных цилиндров и осесимметричных оболочек. Расчеты на устойчивость (Контрольная работа)

		Рассчитывать стержневые конструкции на прочность и жесткость при изгибе и сложных видах нагружения. Рассчитывать на прочность толстостенные цилиндры и осесимметричные безмоментные оболочки, рассчитывать стержневые конструкции на устойчивость	

II. Содержание оценочных средств. Шкала и критерии оценивания

КМ-1. Основы механики конструкционных материалов

Формы реализации: Билеты (письменный опрос)
Тип контрольного мероприятия: Тестирование
Вес контрольного мероприятия в БРС: 20
Процедура проведения контрольного мероприятия: Контрольное мероприятие проводится в форме тестирования по изученной теме. Время, отведенное на выполнение задания, устанавливается не более 30 минут.

Краткое содержание задания:
Контрольное мероприятие направлено на проверку знаний основных понятий и определений принятых в курсе “Динамика и прочность машин”

Контрольные вопросы/задания:

Знать: Основные понятия, определения, моделирование объектов, гипотезы, допущения и принципы в механике конструкционных материалов	1.Для определения внутренних силовых факторов используется метод… а) сечений б) перемещений в) сил г) суперпозиции 2.Установите соответствие между гипотезой и ее формулировкой. 1. Материал рассматривается как сплошная непрерывная среда. Атомы, молекулы, кристаллическое строение материала во внимание не принимается. 2. Свойства материала во всех точках одинаковы. 3. Свойства материала в точке не зависят от направления. 4. Материал линейно-упругий 5. Форма и размеры конструкций после приложения внешних нагрузок мало отличаются от первоначальной формы и размеров. а) гипотеза об однородности материала б) гипотеза об изотропности материала в) гипотеза о сплошности материала г) гипотеза о малости перемещений и деформаций д) гипотеза Бернулли е) гипотеза о связи между напряжениями и деформациями 3.Абсолютно твердое (жесткое) тело – … а) тело, не имеющее пластических деформаций б) совокупность точек, расстояния между которыми не изменяются при действии на него других тел или нагрузок

	в) тело, которое не значительно изменяет свою форму и размеры после приложения нагрузки г) тело с высокой плотностью содержания примесей 4.При растяжении (сжатии) в поперечном сечении возникает… а) поперечная сила б) сжимающая сила в) растягивающая сила г) продольная сила 5.Какое из утверждений не верно – … а) силы взаимодействия между телами равны по модулю и направлены в противоположные стороны б) равновесное состояние тела не нарушится, если к нему приложить систему уравновешенных нагрузок в) характер деформации тела не изменится при замене равномерно распределенной нагрузки, равнодействующей силой **г**) чтобы не вращающееся тело находилось в равновесии, необходимо, равенство нулю равнодействующей всех сил, приложенных к телу

Описание шкалы оценивания:

Оценка: 5
Нижний порог выполнения задания в процентах: 90
Описание характеристики выполнения знания: Оценка "отлично" выставляется если задание выполнено в полном объеме или выполнено преимущественно верно

Оценка: 4
Нижний порог выполнения задания в процентах: 75
Описание характеристики выполнения знания: Оценка "хорошо" выставляется если большинство вопросов раскрыто, выбрано верное направление для решения задач

Оценка: 3
Нижний порог выполнения задания в процентах: 60
Описание характеристики выполнения знания: Оценка "удовлетворительно" выставляется если задание преимущественно выполнено

КМ-2. Основы теории прочности при растяжении (сжатии) и кручении, потеря устойчивости в сжатых стержнях

Формы реализации: Билеты (письменный опрос)
Тип контрольного мероприятия: Тестирование
Вес контрольного мероприятия в БРС: 15
Процедура проведения контрольного мероприятия: Контрольное мероприятие проводится в форме тестирования по изученной теме. Время, отведенное на выполнение задания, устанавливается не более 20 минут.

Краткое содержание задания:
Контрольное мероприятие направлено на проверку знаний связанных с расчетами на прочность и жесткость при растяжении (сжатии) и кручении, а так же на умение переходить от реального объекта к расчетной схеме.

Контрольные вопросы/задания:

Знать: Основные положения теории прочности, жесткости и устойчивости при расчетах на растяжение (сжатие), кручение	1.При растяжении (сжатии) в поперечном сечении возникает… а) поперечная сила б) сжимающая сила в) растягивающая сила г) продольная сила 2.При растяжении (сжатии) в поперечном сечении возникают ….. напряжения а) касательные б) поперечные в) продольные г) нормальные 3.Условие прочности при растяжении (сжатии) имеет вид….. а) $N_z < maxN_z$ б) $\sigma_{max} > [\sigma]$ в) $\sigma_{max} \leq [\sigma]$ а) $N_z \leq maxN_z$

Описание шкалы оценивания:

Оценка: 5
Нижний порог выполнения задания в процентах: 90
Описание характеристики выполнения знания: Оценка "отлично" выставляется если задание выполнено в полном объеме или выполнено преимущественно верно

Оценка: 4
Нижний порог выполнения задания в процентах: 75
Описание характеристики выполнения знания: Оценка "хорошо" выставляется если большинство вопросов раскрыто. выбрано верное направление для решения задач

Оценка: 3
Нижний порог выполнения задания в процентах: 60
Описание характеристики выполнения знания: Оценка "удовлетворительно" выставляется если задание преимущественно выполнено

КМ-3. Расчеты на прочность и жесткость при растяжении и кручении

Формы реализации: Письменная работа
Тип контрольного мероприятия: Контрольная работа
Вес контрольного мероприятия в БРС: 20
Процедура проведения контрольного мероприятия: Контрольное мероприятие проводится письменной форме. Обучающемуся выдается индивидуальное задание. Время, отведенное на выполнение задания, устанавливается не более 90 минут

Краткое содержание задания:
Контрольное мероприятие направлено на проверку умений рассчитывать стержневые конструкции на прочность и жесткость при растяжении (сжатии) и кручении

Контрольные вопросы/задания:

Уметь: Рассчитывать стержневые конструкции на прочность и жесткость при растяжении (сжатии) и кручении	1. 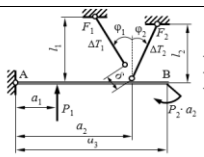 **Задание №1** **(в зависимости от номера варианта)** - оценить прочность; - или найти допускаемую нагрузку [*P*], [Δ*T*]; - или подобрать площадь сечения [*F*]. Принять [σ] = 180 МПа, $E = 2 \cdot 10^{11}$ Па, $\alpha = 12{,}5 \cdot 10^{-6}$ 1/град *Указания:* - брус *AB* считать абсолютно жестким; - прежде чем решать задачу, внимательно посмотреть на исходные данные своего варианта; - изобразить схему, соответствующую вашему варианту исходных данных. № вар. | φ_1, град | φ_2, град | a_1, м | a_2, м | a_3, м | l_1, м | l_2, м | F_1, см² | F_2, см² | δ, мм | ΔT_1, °C | ΔT_2, °C | P_1, кН | P_2, кН 1 | 260 | 60 | 2 | 1 | 4 | 2 | 1 | 5 | 3 | 6 | 0 | 0 | 0 | 0 2 | 215 | 325 | 1 | 3 | 4 | 2 | 2 | 6 | 4 | 0 | 0 | 50 | 0 | 0 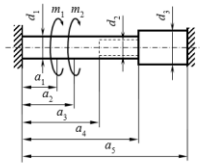 **Задание № 2** **(в зависимости от номера варианта)** - оценить прочность (жесткость) вала; - или найти допускаемую нагрузку [*m*]; - или подобрать диаметр сечения [*d*]. Принять *G* =80 ГПа. *Указания:* - прежде чем решать задачу, внимательно посмотреть на исходные данные своего варианта; - изобразить схему, соответствующую вашему варианту исходных данных. № вар. | a_1, м | a_2, м | a_3, м | a_4, м | a_5, м | d_1, см | d_2, см | d_3, см | m_1, кН·м | m_2, кН·м | [τ] МПа | [θ] рад/м 1 | 3,6 | 1,7 | 0,7 | 1,8 | 3,9 | 7 | 3 | 8 | 30 | 60 | 130 | - 2 | 2,1 | 1,6 | 3,3 | 4 | 4,3 | 7 | 5 | 9 | 0 | 50 | - | 100

Описание шкалы оценивания:

Оценка: 5
Нижний порог выполнения задания в процентах: 90
Описание характеристики выполнения знания: Оценка "отлично" выставляется если задание выполнено в полном объеме или выполнено преимущественно верно

Оценка: 4
Нижний порог выполнения задания в процентах: 75
Описание характеристики выполнения знания: Оценка "хорошо" выставляется если большинство вопросов раскрыто. выбрано верное направление для решения задач

Оценка: 3
Нижний порог выполнения задания в процентах: 60
Описание характеристики выполнения знания: Оценка "удовлетворительно" выставляется если задание преимущественно выполнено

КМ-4. Основы теории прочности при изгибе и сложном нагружении. Основы безмоментной теории расчета оболочек и толстостенных цилиндров

Формы реализации: Билеты (письменный опрос)
Тип контрольного мероприятия: Тестирование
Вес контрольного мероприятия в БРС: 15
Процедура проведения контрольного мероприятия: Контрольное мероприятие проводится в форме тестирования по изученной теме. Время, отведенное на выполнение задания, устанавливается не более 30 минут.

Краткое содержание задания:
Контрольное мероприятие направлено на проверку знаний основных положения теории прочности, жесткости и устойчивости при расчетах элементов конструкций теплотехнического оборудования

Контрольные вопросы/задания:

Знать: Основные положения теории прочности, жесткости при расчетах на изгиб и сложных	1.В практике инженерных расчетов, исходя из условий прочности и жесткости, решаются три основные задачи:….

видах нагружения	а) проверка прочности, б) подбор условий закрепления, в) подбор сечений, г) подбор видов нагрузки, д) определение допускаемой нагрузки. 2.При совместном действии изгиба и кручения в точках поперечного сечения возникает…..напряженное состояние. а) линейное, б) плоское, в) упрощенное плоское, г) объемное. 3.Установить соответствие между терминами и подходящими определениями. 1. Нормативный коэффициент запаса прочности 2. Допускаемое напряжение 3. Максимальное напряжение 4. Эквивалентное напряжение а) верхняя граница напряжений в конструкции, определяющая её прочность. б) рассчитываются в соответствии с критериями прочности. в) используется при расчете допускаемых напряжений, задается в нормативно-технической литературе. г) наибольшее напряжение, возникающее в опасном сечении нагруженной конструкции. 4.Перечислить какие параметры определяются из расчета на прочность составных оболочек вращения

Описание шкалы оценивания:

Оценка: 5
Нижний порог выполнения задания в процентах: 90
Описание характеристики выполнения знания: Оценка "отлично" выставляется если задание выполнено в полном объеме или выполнено преимущественно верно

Оценка: 4
Нижний порог выполнения задания в процентах: 75
Описание характеристики выполнения знания: Оценка "хорошо" выставляется если большинство вопросов раскрыто, выбрано верное направление для решения задач

Оценка: 3
Нижний порог выполнения задания в процентах: 60
Описание характеристики выполнения знания: Оценка "удовлетворительно" выставляется если задание преимущественно выполнено

КМ-5. Расчеты на прочность при изгибе и сложных видах нагружения. Расчеты на прочность толстостенных цилиндров и осесимметричных оболочек. Расчеты на устойчивость

Формы реализации: Письменная работа
Тип контрольного мероприятия: Контрольная работа

Вес контрольного мероприятия в БРС: 30

Процедура проведения контрольного мероприятия: Контрольное мероприятие проводится письменной форме. Обучающемуся выдается индивидуальное задание. Время, отведенное на выполнение задания, устанавливается не более 90 минут

Краткое содержание задания:

Контрольное мероприятие направлено на проверку умений рассчитывать на прочность, жесткость и устойчивость стержневые конструкции при сложных видах нагружения, а так же рассчитывать на прочность составные осесимметричные оболочки

Контрольные вопросы/задания:

Уметь: Рассчитывать стержневые конструкции на прочность и жесткость при изгибе и сложных видах нагружения. Рассчитывать на прочность толстостенные цилиндры и осесимметричные безмоментные оболочки, рассчитывать стержневые конструкции на устойчивость

1.

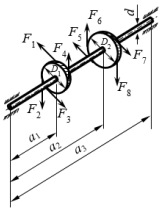

Задание №1

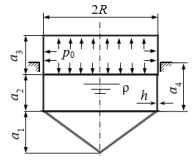

(в зависимости от номера варианта)

- оценить прочность;
- или подобрать диаметр вала [d].

Принять [σ] = 150 МПа.

Указания:

- прежде чем решать задачу, внимательно посмотреть на исходные данные своего варианта;
- изобразить схему, соответствующую вашему варианту исходных данных.

№ вар.	a_1, м	a_2, м	a_3, м	F_1, Н	F_2, Н	F_3, Н	F_4, Н	F_5, Н	F_6, Н	F_7, Н	F_8, Н	D_1, м	D_2, м	N, кВт	n, об/мин	d, мм	*Критерий прочн.*
1	2,1	1,1	3,1	F_1	F_1	0	0	0	F_2	0	0	0,33	0,1	18	200	d	С-В
2	0,8	1,7	2,2	F_1	0	F_1	0	0	F_2	0	0	0,4	0,7	15	380	35	М

Задание № 2
(в зависимости от номера варианта)

- оценить прочность резервуара;
- или найти допускаемую нагрузку [p_0], [ρ];
- или подобрать толщину стенки [h].

№ вар.	a_1, м	a_2, м	a_3, м	a_4, м	R, м	h, мм	ρ, 10^3 кг/м^3	p_0, МПа	[σ], МПа	Критерий прочности
1	3	2	2,7	2,2	1,3	3	0,85	0	100	Сен-Венана
2	1	3,5	1,8	2	2,1	12	1,5	p_0	105	Мизеса

Описание шкалы оценивания:

Оценка: 5
Нижний порог выполнения задания в процентах: 90
Описание характеристики выполнения знания: Оценка "отлично" выставляется если задание выполнено в полном объеме или выполнено преимущественно верно

Оценка: 4
Нижний порог выполнения задания в процентах: 75
Описание характеристики выполнения знания: Оценка "хорошо" выставляется если большинство вопросов раскрыто. выбрано верное направление для решения задач

Оценка: 3
Нижний порог выполнения задания в процентах: 60
Описание характеристики выполнения знания: Оценка "удовлетворительно" выставляется если задание преимущественно выполнено

СОДЕРЖАНИЕ ОЦЕНОЧНЫХ СРЕДСТВ ПРОМЕЖУТОЧНОЙ АТТЕСТАЦИИ

4 семестр

Форма промежуточной аттестации: Экзамен

Пример билета

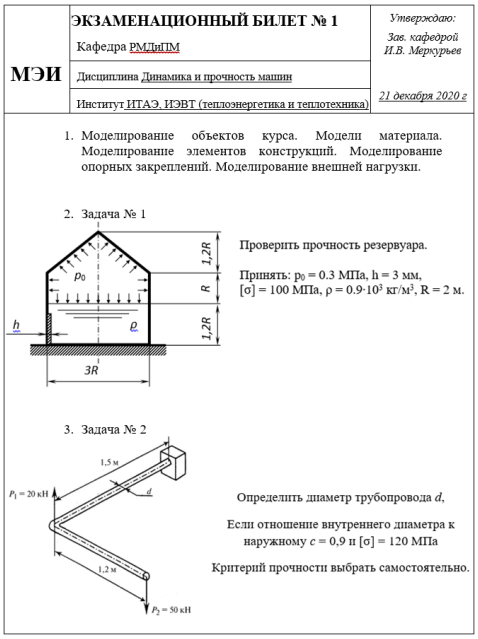

МЭИ	ЭКЗАМЕНАЦИОННЫЙ БИЛЕТ № 1	Утверждаю:
	Кафедра РМДиПМ	Зав. кафедрой И.В. Меркурьев
	Дисциплина Динамика и прочность машин	
	Институт ИТАЭ, ИЭВТ (теплоэнергетика и теплотехника)	21 декабря 2020 г

1. Моделирование объектов курса. Модели материала. Моделирование элементов конструкций. Моделирование опорных закреплений. Моделирование внешней нагрузки.

2. Задача № 1

Проверить прочность резервуара.

Принять: p_0 = 0.3 МПа, h = 3 мм, [σ] = 100 МПа, ρ = 0.9·10³ кг/м³, R = 2 м.

3. Задача № 2

Определить диаметр трубопровода *d*,

Если отношение внутреннего диаметра к наружному *c* = 0,9 и [σ] = 120 МПа

Критерий прочности выбрать самостоятельно.

Процедура проведения

Экзамен проводится в устной форме, время на подготовку 90 минут.

I. Перечень компетенций/индикаторов и контрольных вопросов проверки результатов освоения дисциплины

1. Компетенция/Индикатор: ИД-3$_{ОПК-5}$ Демонстрирует знание основных законов механики конструкционных материалов, используемых в теплоэнергетике и теплотехнике

Вопросы, задания

1.Деформации при кручении стержня кругового сечения
2.Экспериментальное исследование механических свойств материалов
3.Моменты сопротивления при изгибе. Понятие о рациональных формах сечений
4.Моделирование объектов курса
5.Предмет курса «Динамика и прочность машин», основные понятия, определения и особенности
6.Основные гипотезы, допущения и принципы принятые в ДПМ
7.Метод сечений. Внутренние силовые факторы
8.Основные виды нагружения стержней

Материалы для проверки остаточных знаний

1.Сколько внутренних силовых факторов может возникать в поперечном сечении бруса при общем случае нагружения?

Ответы:

а) 6
б) 7

в) 8
г) 12
Верный ответ: а)
2.Какой метод используется для численного определения внутренних силовых факторов
Ответы:
а) сил
б) перемещений
в) сечений
г) суперпозиции
Верный ответ: в)
3.Абсолютно твердое (жесткое) тело – …
Ответы:
а) тело, не имеющее пластических деформаций
б) совокупность точек, расстояния между которыми не изменяются при действии на него других тел или нагрузок
в) тело, которое не значительно изменяет свою форму и размеры после приложения нагрузки
г) тело с высокой плотностью содержания примесей
Верный ответ: б)
4.Сколько независимых уравнений равновесия можно составить для плоской системы сил?

Ответы:
а) два уравнения
б) количество уравнений зависит от количества сил
в) три уравнения
г) шесть уравнений
Верный ответ: в)
5.Тело, один из размеров которого значительно больше двух других, называется
Ответы:
а) оболочкой
б) пластиной
в) стержнем
г) массивом
Верный ответ: в)
6.Закон Гука устанавливает зависимость:
Ответы:
а) между внутренними силовыми факторами
б) между напряжениями и нагрузками
в) между напряжениями и деформациями
г) между деформацией и длительностью нагружения
Верный ответ: в)
7.Относительная продольная и поперечные деформации связаны между собой коэффициентом
Ответы:
а) Бернулли
б) Юнга
в) Гука
г) Пуассона
Верный ответ: г)
8.Что называют расчетной схемой в курсе "Динамика и прочность машин"
Ответы:

а) Реальная конструкция
б) Реальный объект, освобожденный от несущественных особенностей
в) Идеализированная схема
Верный ответ: б)
9.Исследование реального объекта при расчетах на прочность и жесткость, начинается с ..
Ответы:
а) определения внутренних силовых факторов
б) вычисления напряжений и деформаций
в) выбора расчетной схемы
Верный ответ: в)

2. Компетенция/Индикатор: ИД-4$_{ОПК-5}$ Выполняет расчеты на прочность элементов теплотехнических установок и систем с учетом условий их работы

Вопросы, задания

1.Расчета вала (сочетание изгиба с кручением)
2.Назначение критериев прочности. Критерии прочности Сен-Венана, Мизеса
3.Выбор предельного напряжения и нормативного коэффициента запаса прочности
4.Напряженное состояние в точке. Основные понятия и определения
5.Расчет составных оболочек по безмоментной теории
6.Внецентренное растяжение (сжатие) стержня
7. 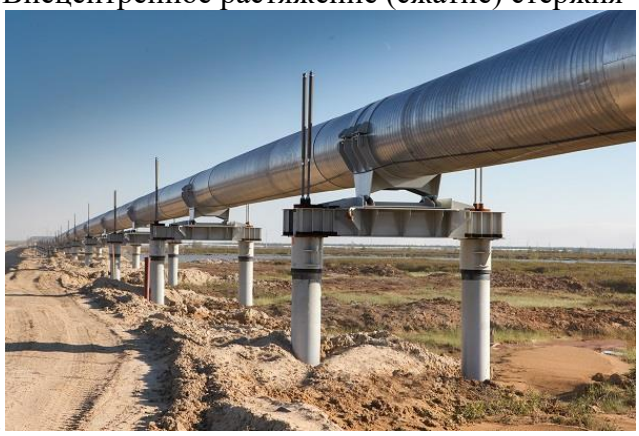
Figure 1 Составить расчетную схему

8.Расчеты на устойчивость
9.Расчеты на прочность и жесткость при изгибе

Материалы для проверки остаточных знаний

1.В практике инженерных расчетов, исходя из условий прочности и жесткости, решаются три основные задачи механики материалов и конструкций:….
Ответы:
а) проверка прочности
б) подбор условий закрепления
в) подбор сечений
г) подбор видов нагрузки
д) определение допускаемой нагрузки
Верный ответ: а), в), д)
2.Для пластических материалов предельным считается состояние, соответствующее
Ответы:
а) заметным остаточным деформациям
б) началу разрушения материала

в) разрушению материала

Верный ответ: а)

3.Для хрупких материалов предельным считается состояние, соответствующее

Ответы:

а) заметным остаточным деформациям

б) началу разрушения материала

в) разрушению материала

Верный ответ: б), в)

4.Как изменится длина стержня заделанного с двух сторон при его нагреве?

Ответы:

а) увеличится

б) уменьшится

в) увеличится на $\alpha \cdot \Delta T \cdot L$

г) не изменится

Верный ответ: г)

5.При назначении нормативного коэффициента прочности учитываются следующие факторы…

Ответы:

а) неоднородность материала

б) виды деформаций

в) изменчивость нагрузки

г) предельное напряжение

д) условия работы конструкции

е) недостатки расчетных схем

Верный ответ: а), в), д), е)

6.Условный предел текучести принимается для

Ответы:

а) для хрупких материалов

б) для пластичных материалов

в) для пластичных материалов не имеющих площадки текучести

Верный ответ: в)

II. Описание шкалы оценивания

Оценка: 5

Описание характеристики выполнения знания: Дан обоснованный ответ на теоретический вопрос, верно решены практические задания, даны правильные и обоснованные ответы на дополнительные вопросы

Оценка: 4

Описание характеристики выполнения знания: Дан обоснованный ответ на теоретический вопрос, практические задания решены преимущественно верно, даны правильные и обоснованные ответы на дополнительные вопросы

Оценка: 3

Описание характеристики выполнения знания: Ответ на теоретический вопрос в целом правильный, содержит неточности, преимущественно верно решено одно практическое задание

III. Правила выставления итоговой оценки по курсу

Оценка определяется в соответствии с Положением о балльно-рейтинговой системе для студентов НИУ «МЭИ» на основании семестровой и аттестационной составляющих

Для курсового проекта/работы:

4 семестр

Форма проведения: Защита КП/КР

I. Процедура защиты КП/КР

Защита курсовой работы проводится в устной форме перед комиссией, состоящей из двух преподавателей

II. Описание шкалы оценивания

Оценка: 5
Описание характеристики выполнения знания: Ответы на вопросы даны верно и обосновано

Оценка: 4
Описание характеристики выполнения знания: На большинство вопросов ответы даны верно и обосновано

Оценка: 3
Описание характеристики выполнения знания: На большинство вопросов ответы даны верно, содержат неточности

III. Правила выставления итоговой оценки по курсу

Оценка за курсовую работу определяется в соответствии с Положением о балльно-рейтинговой системе для студентов НИУ «МЭИ».